Doppelte Symbole - Post

Jedes Symbol ist doppelt abgebildet! Wo?

	A	B	C	D
1	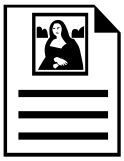	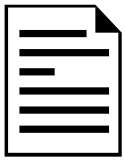	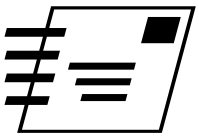	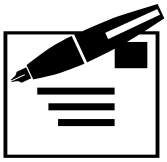
2	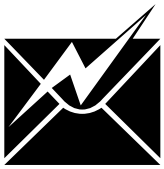	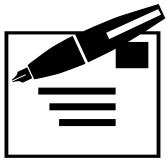	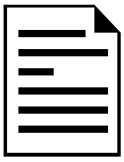	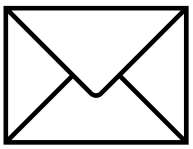
3	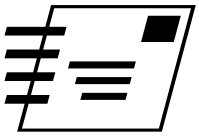	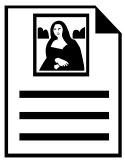	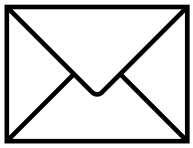	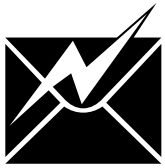

1. Lösung: A1 und B3
2. Lösung: _____
3. Lösung: _____
4. Lösung: _____
5. Lösung: _____
6. Lösung: _____

Ein Arbeitsblatt von Mal-alt-werden.de